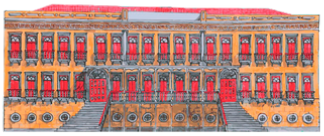

NOME: **DATA:**

VAMOS DESCOBRIR AS CONTINHAS DE MENOS (-) E O RESULTADOS !

SIGA O EXEMPLO PARA DESCOBRIR AS RESPOSTAS.

	TINHA		TIROU		FICARAM
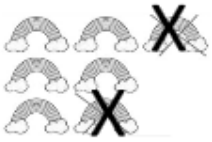	7	-	2	=	5
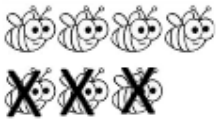		-		=	
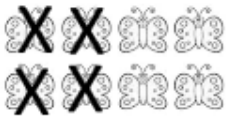		-		=	
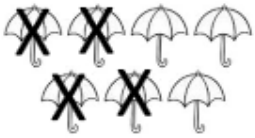		-		=	
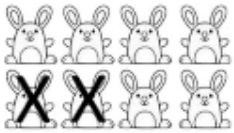		-		=	
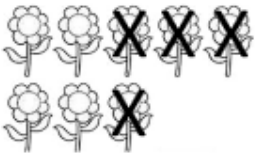		-		=	

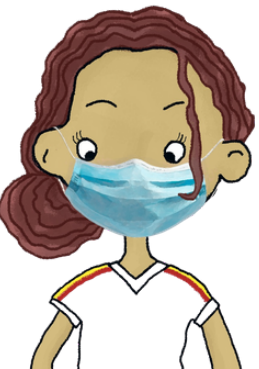